Počítání se zvířátky

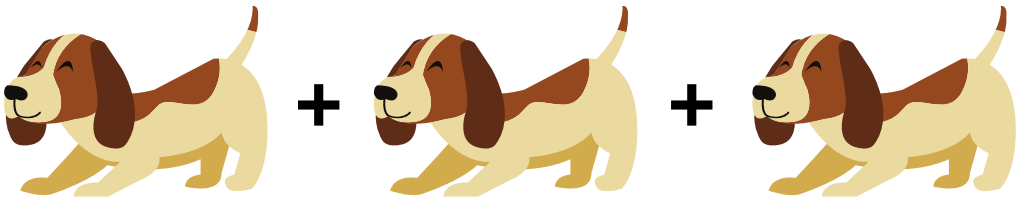

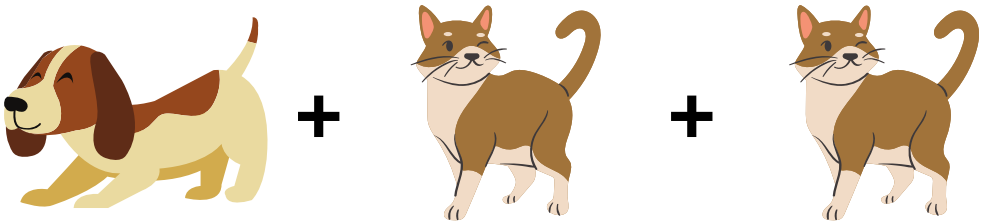

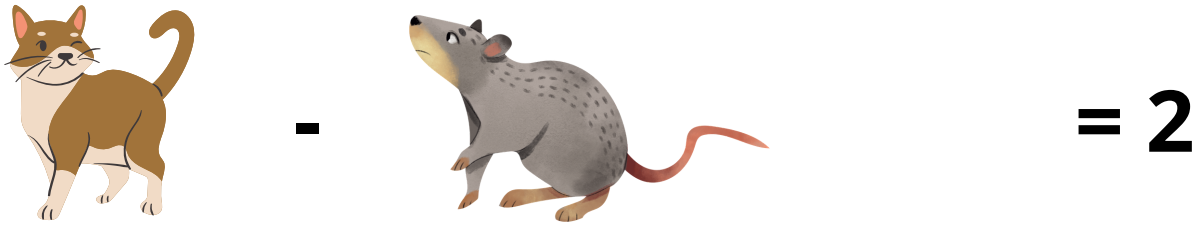

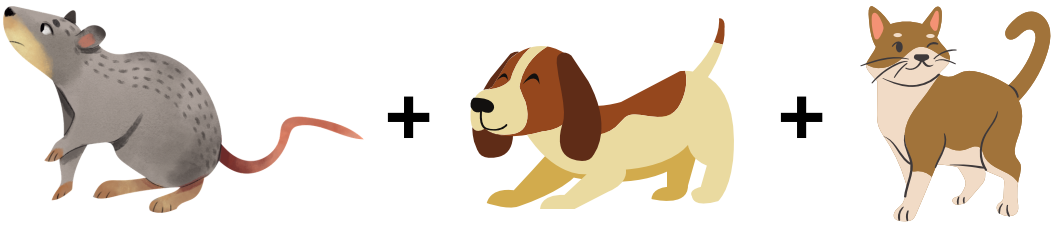

Zkuste spočítat tyto příklady: